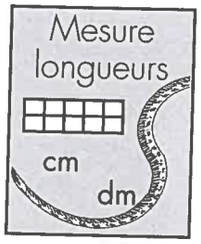


Nom : _____ Date : _____

Sais-tu que :

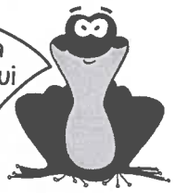

Pour chanter, la grenouille inspire profondément, ferme sa bouche et ses narines. Elle fait circuler l'air dans un sac qui se gonfle dans sa gorge. Ce sac peut devenir très gros.

**2.**

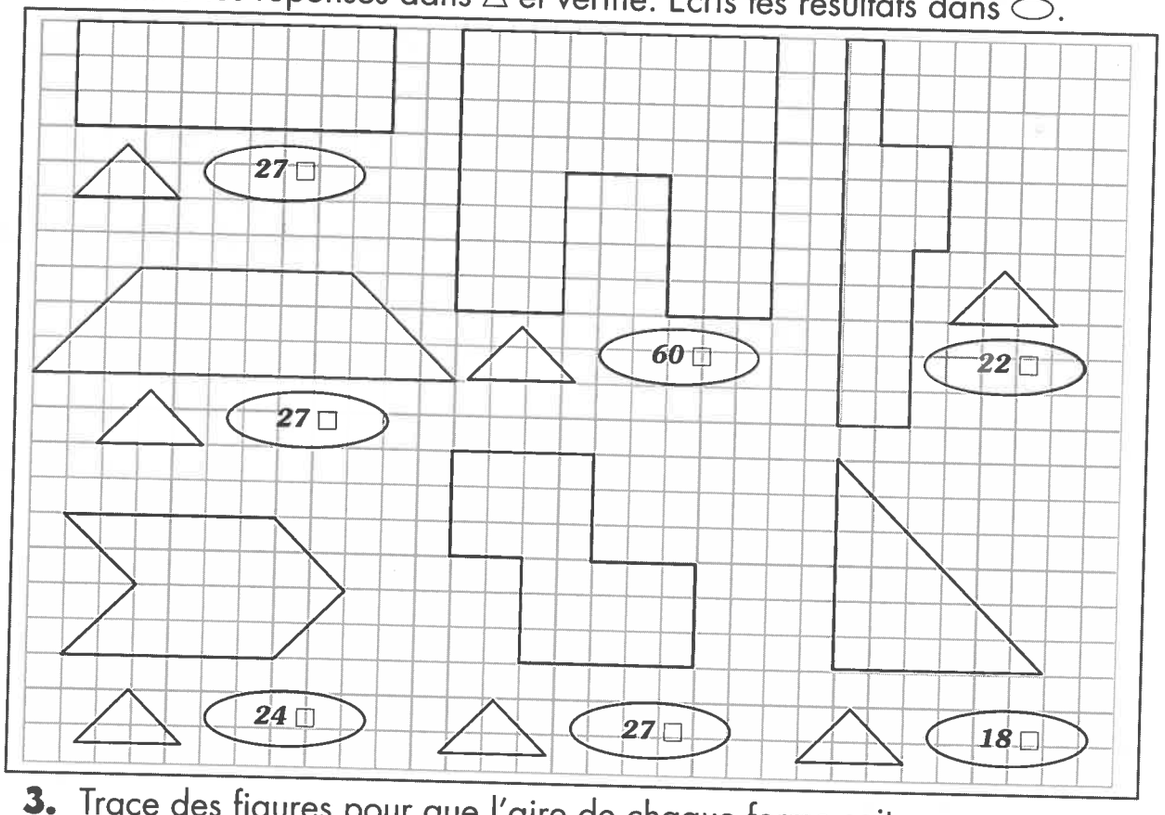

Trouve l'aire des figures suivantes. L'unité est □.
Estime tes réponses dans △ et vérifie. Écris tes résultats dans ⬭.

**3.**

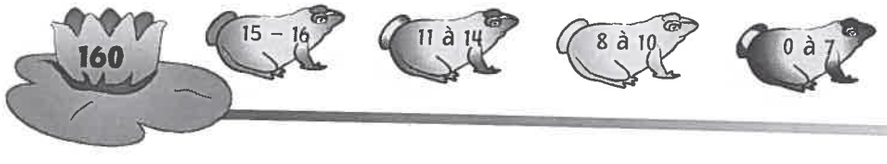

Trace des figures pour que l'aire de chaque forme soit :

24 carrés-unités

32 carrés-unités ***Réponses personnelles.***

(1) point par estimation.
(1) point par réponse complète.

© Guérin, éditeur ltée